Schrijf deze getallen over

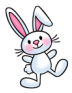	een	1 1 1
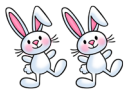	twee	2 2 2
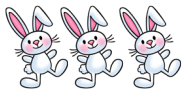	drie	3 3 3
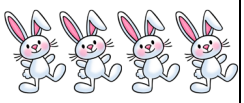	vier	4 4 4
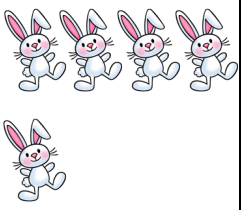	vijf	5 5 5
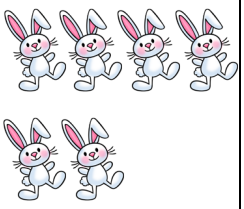	zes	6 6 6
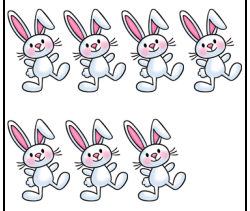	zeven	7 7 7
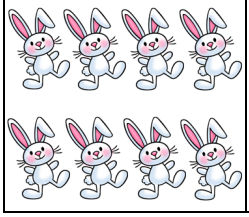	acht	8 8 8

© 2014 www.jufleontine.com
Graphics by Pink Cat Studio (www.pinkcatstudio.com)