Telplaat

Naam:……..

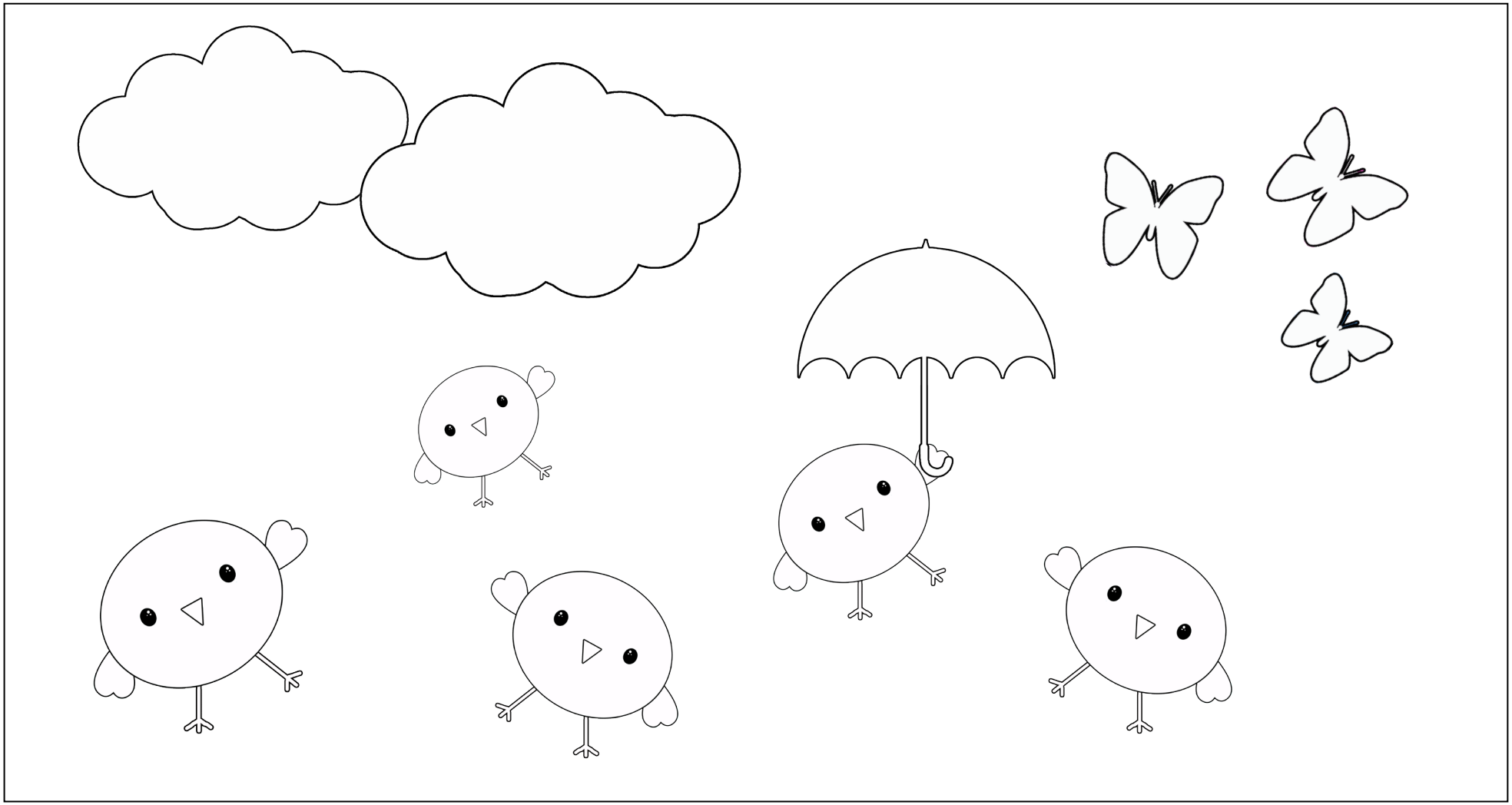

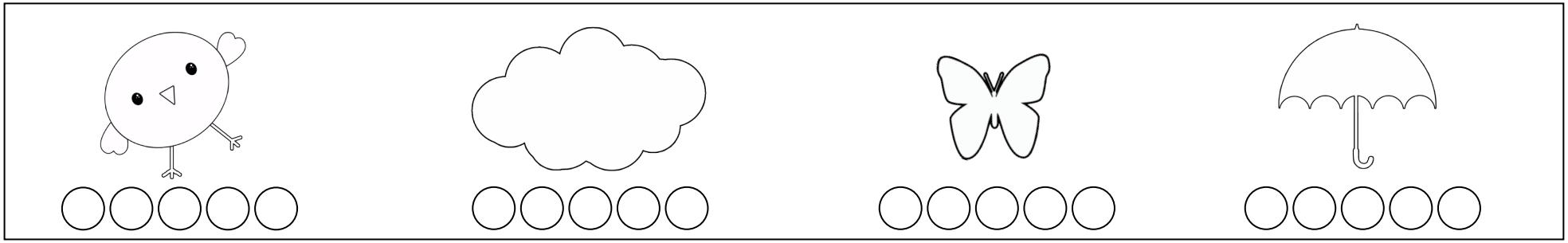

Hoeveel zijn er van elk plaatje? Kleur evenveel rondjes onderaan de telplaat.

© 2015 www.jufleontine.com